桃園市立大有國民中學 107 學年度第一學期第二次評量試卷

年級	七年級	考試科目	公民科			命題範圍	L1-L4	作答時間	45分
班級		姓名		座號		分數			

一、單選題:每題2分，共70分。

1. 阿明是位高中生，對於學校社團生活的事情很有想法，常出現與父母不同的意見，造成親子衝突。若阿明想要擁有自由發展的空間，他最適合以下列何種方式來化解上述衝突? (A)表面妥協，暫時應付(B)堅持己見，勇敢做自己(C)盡量溝通，消除歧見(D)聽從父母，以示孝敬
2. 小志時常在課堂中打瞌睡，老師課後關切他的學習狀況，他才說出因父親常酒後將他叫醒，並訓話一整夜，讓他飽受煎熬。依我國法律規定，老師可以採取何種方式來幫助小志?(A)請少年法院對小志採取保護處分(B)輔導小志向法院聲請受監護宣告(C)替小志向地方法院提出刑事告訴(D)建議小志向地方法院聲請保護令
3. 萱怡生下一對龍鳳胎，她想向公司申請育嬰假在家照顧孩子們，她應該依據哪項法律的規定辦理?(A)《勞動基準法》(B)《性別工作平等法》(C)《民法》(D)《性別平等教育法》
4. (甲)阿成的伯父(乙)小偉的外公(丙)丁丁的姨丈(丁)小杰的堂姊(戊)花倫的舅媽。請問:上述有幾項在家庭中屬於旁系血親?(A)一項(B)二項(C)三項(D)四項
5. 警方查獲深夜未歸的青少年後，通常會通知其家長到警局了解子女的行為，以加強父母對孩子管教的責任。此作法主要是希望強化家庭的何種功能?(A)教育(B)情感交流(C)經濟(D)生育
6. 近年來因離婚率提高，家庭人數減少等因素，促使家庭型態出現轉變。上述的家庭型態轉變，最有可能指下列何種現象?(A)適婚人口減少(B)性別比失衡(C)家庭功能增強(D)單親家庭漸多
7. 「在聯合國的調查中，女性的勞動貢獻大約占所有工時的66%，賺取大約世界總收入的10%，卻僅擁有世界上的 1%財富。」上述為春麗的研究報告結論，根據她的內容判斷，該報告最可能在探討下列哪一個主題?(A)國際組織(B)產業模式(C)性別平等(D)經濟制度
8. 附表為某國各種家庭類型的年平均所得部分資料。根據表中資訊，可以推論出何種社會現象?(A)就業人口負擔加重(B)所得呈現性別差異(C)貧富差距逐漸擴大(D)折衷家庭占多數

家庭類型	年平均所得(美元)
核心家庭	44,338
單親父親家庭	41,075
單親母親家庭	29,369
單身男性	33,456
單身女性	21,076

9. 社會上常擔心隔代教養家庭中，祖父母如果過度寵愛孫子女，孫子女可能較容易出現偏差的價值觀或行為舉止。根據上述，這是家庭的何種功能的失調?(A)保護與照顧(B)教育(C)經濟(D)生育
10. 下列哪個家庭成員的組成，符合折衷家庭的型態?(A)自己、祖父、爸爸、媽媽、叔叔(B)自己、祖父、祖母(C)自己、祖父、祖母、爸爸、媽媽(D)自己、妹妹、爸爸、媽媽
11. 家庭若有需要長期照顧的老人家或身心障礙者，對家庭照顧者而言是一項沉重的負擔。下列哪項政府措施最有助於紓解此負擔？(A)提供家庭照顧者喘息服務(B)設置 113 保護專線(C)營造母嬰親善環境(D)協助申請保護令
12. 我國移民署舉辦「新住民多元文化美食競賽」，最主要的用意為何？(A)協助新住民就業(B)協助發展台灣觀光(C)協助彼此間的文化交流(D)加深新住民與我國文化的隔閡
13. 馬斯洛的需求層次理論中，認為人有「愛與歸屬」的需求。請問:家庭的何種功能可以滿足此需求？(A)生育(B)經濟(C)教育(D)保護與照顧
14. 每逢過農曆新年，文哲一家人都會到伯母家拜年，而文哲的媽媽都會做些年菜，與互稱妯娌的伯母，互相道喜。請問:文哲的媽媽和伯母屬於下列何種親屬關係？(A)血親的配偶(B)配偶的血親(C)血親配偶的血親(D)配偶血親的配偶
15. 附表為某國未來老年人口比例的推估值，若該國研究人員向行政首長提出減緩此趨勢的因應對策，下列

何項政策最為合適? (A)開辦老人日間照顧中心(B)規劃及建立長期照顧制度(C)開辦托育與課後照顧服務(D)開辦生活適應輔導班

年	老年人口比例(%)
2015	9.8
2020	15
2025	20.2

16. 家庭的親屬關係是依(甲)憲法的規定可分為(乙)配偶、血親、擬制血親三類，自己與姊姊具有血緣關係是屬於(丙)旁系血親，而自己的大姑丈與二姑丈互為(丁)「連襟」亦屬於旁系血親，上述何者正確? (A)甲(B)乙(C)丙(D)丁
17. 家庭暴力案件層出不窮，對於家庭暴力的敘述，何者正確?(A)家庭暴力目前社會還是認為是家務事(B)家庭暴力施暴者男女皆有(C)家庭暴力專指家庭成員言語上的不法侵害(D)家暴受害者應該抱持以暴制暴的態度才能保護自身安全
18. 家庭中每個成員彼此經過學習與適應，才能互相扶持與照顧，但家人相處難免會發生衝突。下列關於家庭衝突的敘述何者正確?(A)印尼媳婦瑪莉因不願意持香拜拜而與婆婆吵架，屬於生活習慣的衝突(B)阿國和姐姐常為了誰要去倒垃圾而吵架，屬於生活習慣的衝突(C)耿如和父親為了升學與就業問題而吵架，屬經濟衝突(D)文琪買百貨精品和先生大吵，屬家務分工的衝突
19. (甲)試一試(乙)停一停(丙)想一想，為解決家庭衝突的方法，依其先後順序排列應為下列何者？(A)甲乙丙(B)甲丙乙 (C)乙丙甲 (D)乙甲丙。
20. 國瑜上台自我介紹，提到家庭概況時的為份資料如下:「我和爸爸、媽媽、阿公以及未婚的姑姑同住一個屋簷下，大家都非常疼愛我…」。依上述內容判斷，國瑜目前的家庭屬於下列哪一種型態？(A)核心家庭(B)大家庭 (C)三代家庭(D)繼親家庭
21. 下列有關育嬰假的敘述，哪些是正確的？(甲)只有母親才可以請假(乙)員工必須工作滿六個月之後才可以申請(丙)如果子女已滿三歲，就不再享有請假的權利(丁)規定於性別工作平等法中
(A)甲乙丙 (B)甲乙丁 (C)乙丙丁 (D)甲乙丙丁。
22. 彥均是家中的獨子，雖然備受父母呵護，但有時候總覺得孤單。上述說明彥均在家庭中缺乏哪項親密關係？(A)婚姻關係(B)手足關係(C)親子關係(D)夫妻關係
23. 根據內政部的統計，離婚率逐年升高，而且新婚不到一年的夫婦就選擇離婚，是近年來最突出的社會現象。下列對於「結婚與離婚」的敘述，何者正確？(A)既然選擇結婚，無論如何都不應該離婚(B)離婚率的提高使單親家庭與頂客家庭增加(C)父母離婚後，子女的親權依法優先交給父親(D)成熟的生理與心理是維繫家庭的重要條件
24. 下列何者是小家庭容易產生的困擾？(A)生活空間不足(B)家中老人、幼童乏人照料(C)親屬成員摩擦多(D)家中事務決定權不易決定，而造成困擾
25. 馬斯洛的需求理論中，提到人有追求物質欲望的滿足，下列哪一種家庭功能的發揮，最能提供此需求獲得滿足？(A)生育功能(B)教育功能(C)經濟功能(D)保護與照顧功能
26.

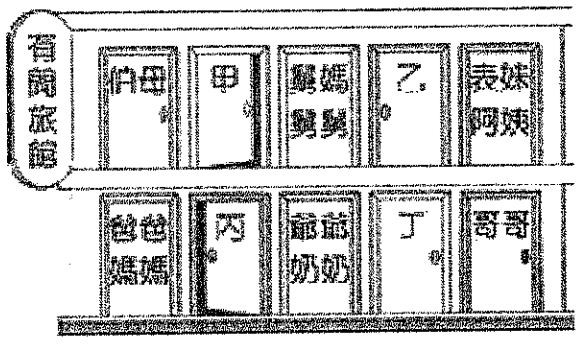

下圖是小新為家族旅行所規畫的房間分配情況。若小新的房間兩旁，分別都住了自己的直系血親，根據圖中內容判斷，她最可能是住在哪一個房間？(A)甲(B)乙(C)丙(D)丁

27.

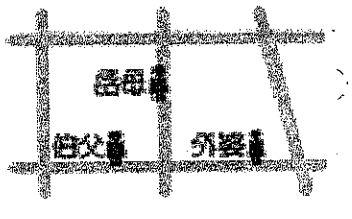

齊邁慢跑時遇到了三位親戚，相遇地點如右圖所示。若齊邁與這三位親戚相遇的先後順序為直系血親、姻親、旁系血親，則他的慢跑路線最可能為下列何者？

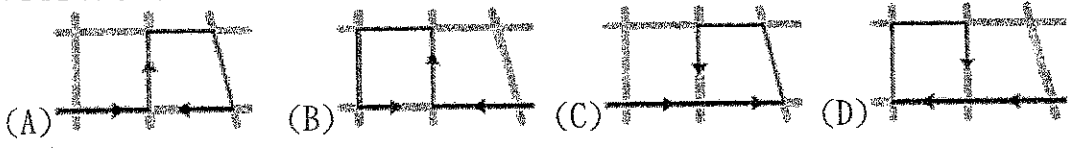

28. 白雪公主與灰姑娘都有一位後母，若後母未收養他們，則她們和後母之間是屬於哪種親屬關係？(A)直系血親(B)旁系血親(C)配偶(D)姻親

29. (甲)工作職場遭遇性騷擾(乙)追求男女工作平等的升遷機會(丙)規範家庭的親屬團體成員(丁)訂定育嬰假相關規範以提高生育率。上述內容哪些是《性別工作平等法》的功能？(A)甲乙(B)乙丁 (C)甲乙丙 (D)甲乙丁

30. 基於家庭倫理與優生學的考量，我國法律規定具有近親關係的血親及姻親間不得結婚。根據上述內容，下列何種組合登記結婚，其婚姻最可能是有效的？ (A)小東與伯父的女兒(B)小華與大嫂的妹妹(C)英雄與姑姑的女兒(D)益欣與哥哥的兒子

31. 有關家庭親屬關係的組合，下列敘述何者正確？ (A)養父母與養子女:擬制血親(B)自己與阿姨:法定血親(C)自己與外婆:旁系血親(D)自己與親家母:血親的配偶

32. 我國電視台有專門播送各宗教佈道的頻道，這些從事宗教工作者在「多元智慧理論」中，在何種面向較具優勢智慧？ (A)人際關係(B)語言寫作(C)內省(D)空間

33. 為建構性別平等的校園，我國政府制定哪一條法律，在學校設置性別平等教育委員會，以提升教職員工及學生尊重他人性及身體自主的知能？ (A)性騷擾防治法(B)性別平等教育法(C)性別工作平等法(D)刑法

34. 方小如放學後在市立圖書館看書，遭到誠信公司的員工張小山伸手撫摸臀部。請問張小山的行為是觸犯下列哪一項法律？(A)性別工作平等法(B)民法(C)性別平等教育法(D)性騷擾防治法

35. 我國政府致力建立性別平等的社會，對於相關法律的訂定與修改一直持續努力中。下表有關《民法》對於保障性別平等權利在修改前後條文的對照，何者正確？ (A)甲(B)乙(C)丙(D)丁

項目	修正前	修正後
(甲)夫妻財產	丈夫管理	共同管理
(乙)夫妻住所	妻以夫之住所為住所	夫以妻之住所為住所
(丙)子女姓氏	子女從父姓	父母共同約定
(丁)夫妻姓名	妻冠夫姓	夫冠妻姓

二、題組:每題 2 分，共 20 分。

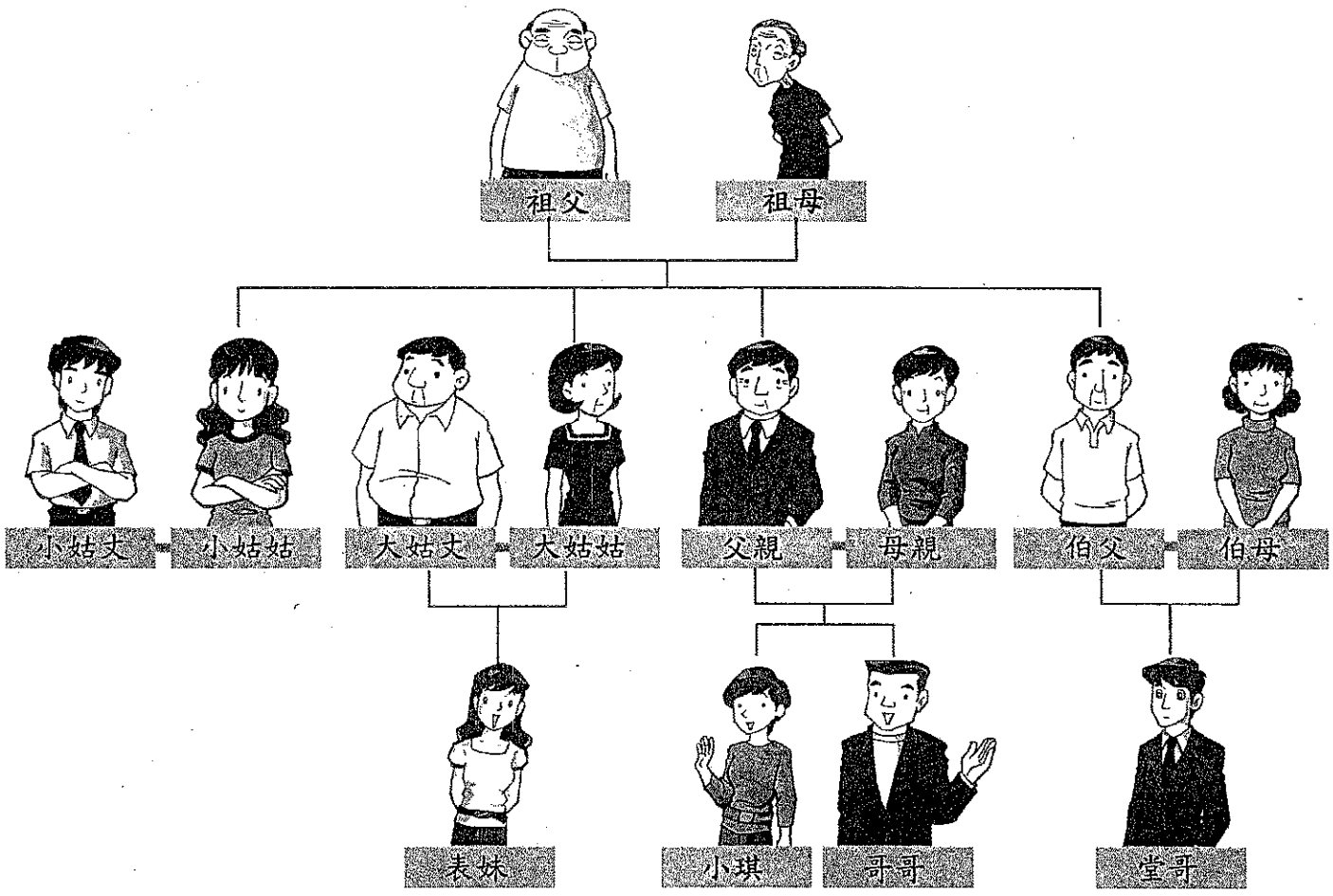

※請依據親屬關係圖表，回答下列各題:

36. 請問圖中哪位是小琪的「直系血親」？(A)哥哥 (B)大姑姑(C)祖母 (D)伯父

37. 圖中哪位親屬是小琪表妹的「旁系血親」？ (A)小琪的大姑姑(B)小琪的哥哥(C)小琪的祖母 (D)小琪的母親

38. 圖中哪位是小琪的「姻親」？(A)大姑姑(B)伯父(C)堂哥(D)伯母

39. 圖中哪兩者之間的姻親關係在法律上稱為「妯娌」？(A)小琪與表妹(B)大姑丈與小姑丈(C)小琪的母親與伯母(D)小琪的哥哥與堂哥

40. 承上題，「妯娌」屬於何種姻親關係？(A)血親的配偶(B)配偶的血親(C)配偶血親的配偶(D)血親配偶的血親

41. 依照我國法律對於親等的算法，請問小琪的堂哥與小琪的親等關係為何? (A)直系三等親(B)旁系三等親(C)直系四等親(D)旁系四等親

42. 承上題，小琪的祖母與小琪的親等關係為何?(A)直系二等親(B)旁系二等親(C)直系三等親(D)旁系三等親

※請閱讀下列內容，並回答下列各題:

志玲因發育較好，常受到班上男同學的言語嘲諷，讓她覺得很不受尊重。志玲為此甚感困擾，但又不知如何制止這樣的行為。請根據上述短文回答問題：

43. 如果你是志玲的好朋友，你知道上述狀況，應如何幫助她才是正確的做法？(A)找人毆打這些人(B)告訴她應該隱忍，才不會遭受旁人異樣眼光(C)建議她轉班或轉校(D)勸她應明白告訴對方自己的感受，並將此事告訴師長。

44. 下列有關校園性騷擾事件的處理方式，哪個程序「錯誤」？(A)可由受害學生的父母提出檢舉(B)須彙報教育主管機關(C)須向教務處申請調查(D)由性別平等教育委員會調查。

45. 下列關於「性騷擾」的敘述，何者正確？(A)同性之間的不當肢體碰觸，不會構成性騷擾(B)講黃色笑話不是性騷擾(C)老師趁機觸摸學生臀部，就是性騷擾(D)性騷擾只會發生在女性身上

三、是非題:每題 2 分，共 10 分

※正確請答 A，錯誤請答 B。

46. 兒女若長期受到父母一方的虐待，有關單位可依《家庭暴力防治法》向法院請求停止親權的行使。

47. 因婚姻存續而產生的親屬關係稱為姻親，連襟就是姻親的一種。

48. 家人若發生衝突，不需要溝通協商，因為一家人本來就會和好。

49. 隨著社會變遷，現今的家庭型態已經演變成核心家庭居多。

50. 男女在生理構造上有所不同，所以應該要以性別的差異限制個人後天的學習與發展。

《試題結束》